10 ふえると　いくつ？

がつ　にち　なまえ　こたえ

ふえると　いくつに　なりますか。

□に　すうじを　かきましょう。

はじめの　かず

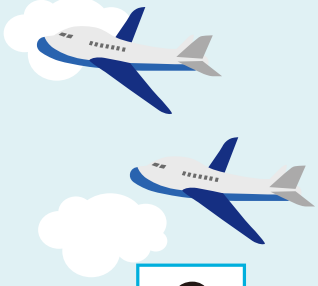

2

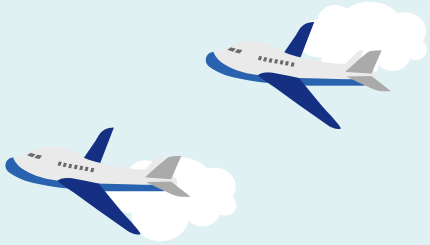

2 ふえると　4

はじめの　かず

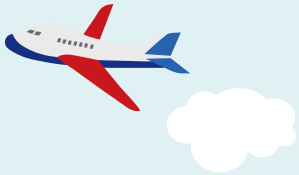

1

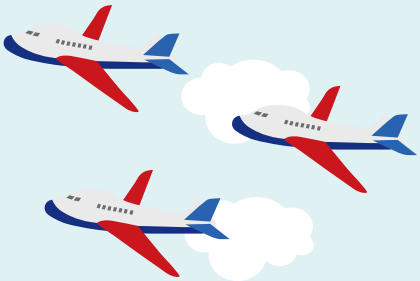

3 ふえると　4

はじめの　かず

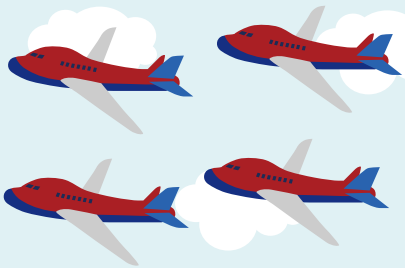

4

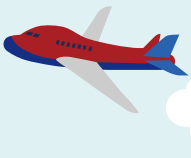

1 ふえると　5

新興出版社啓林館 & ちびむすドリル スペシャルコラボ企画
幼児向けドリル おうちレッスン
小学校入学前に必要な資質・能力が身につく構成！
少しだけ「できる子」になるための要素をプラス！
おうちレッスン or 教科書ぴったりテスト 検索
おうちレッスン 公式サイトは こちら
家庭学習の定番！ 通信教育より断然安い！ 教科書ぴったりテスト 公式サイトはこちら