10までの かずの ひきざん

がつ	にち	なまえ

ひきざんを　しましょう。

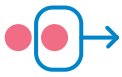

2 − 1 = □

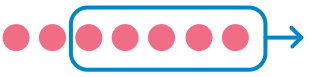

7 − 5 = □

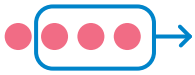

4 − 3 = □

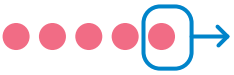

5 − 1 = □

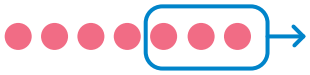

7 − 3 = □

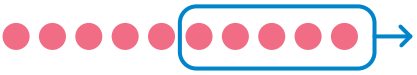

10 − 5 = □

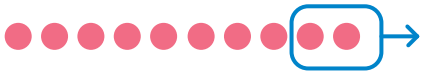

10 − 2 = □

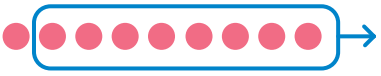

9 − 8 = □

このプリントはウェブサイトで無料ダウンロードできます。　(c) 幼児の学習素材館　http://happylilac.net/kisetsu-sozai.html