10までの かずの ひきざん

がつ	にち	なまえ

ひきざんを　しましょう。

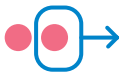

2 − 1 ＝ 1

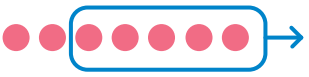

7 − 5 ＝ 2

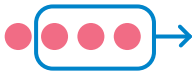

4 − 3 ＝ 1

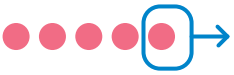

5 − 1 ＝ 4

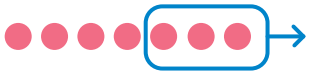

7 − 3 ＝ 4

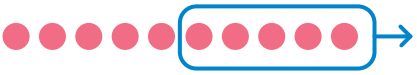

10 − 5 ＝ 5

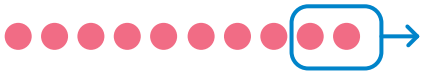

10 − 2 ＝ 8

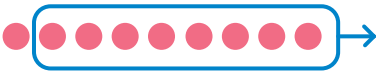

9 − 8 ＝ 1

このプリントはウェブサイトで無料ダウンロードできます。　(c) 幼児の学習素材館　http://happylilac.net/kisetsu-sozai.html