ふえると いくつ

がつ	にち	なまえ

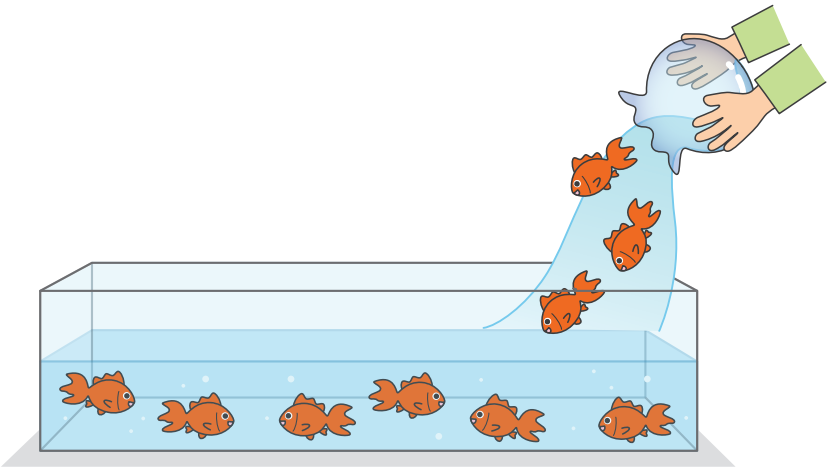

きんぎょが　６ぴき　います。

３びき　いれました。

あわせて　なんびき　ですか。

しき

	たす		は	
	＋		＝	

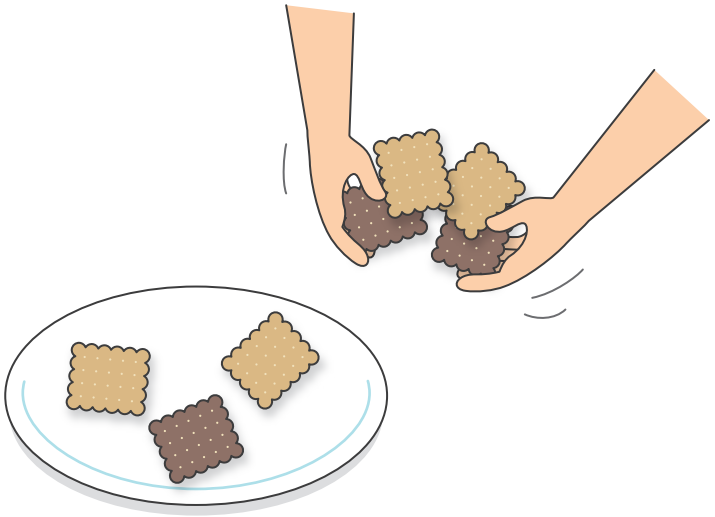

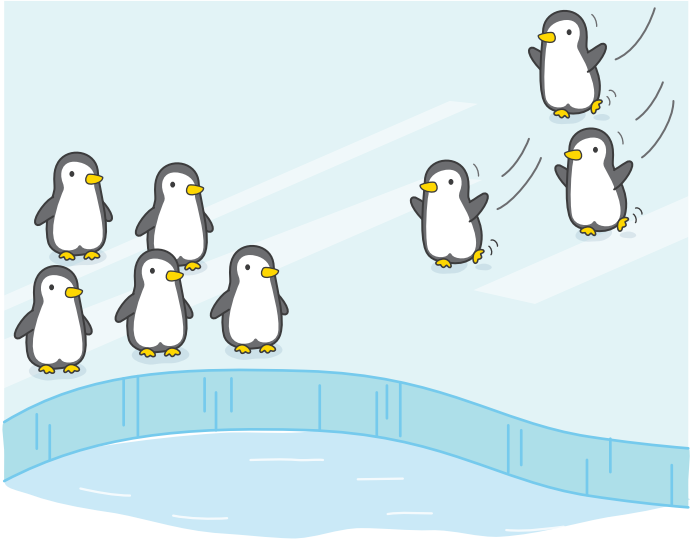

ぜんぶで　なんこに　なりますか。

しき

みんなで　なんわに　なりますか。

しき

このプリントはウェブサイトで無料ダウンロードできます。　(c) 幼児の学習素材館　http://happylilac.net/kisetsu-sozai.html