ふえると　いくつ

がつ	にち	なまえ

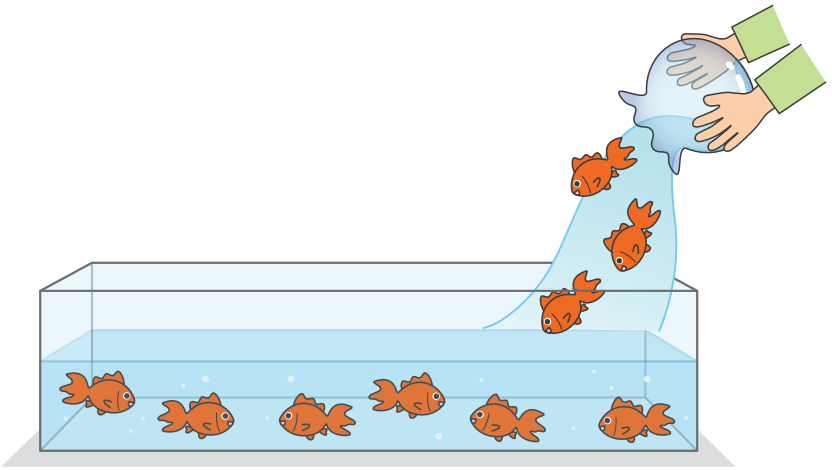

きんぎょが　６ぴき　います。

３びき　いれました。

あわせて　なんびき　ですか。

しき

6	たす ＋	3	は ＝	9

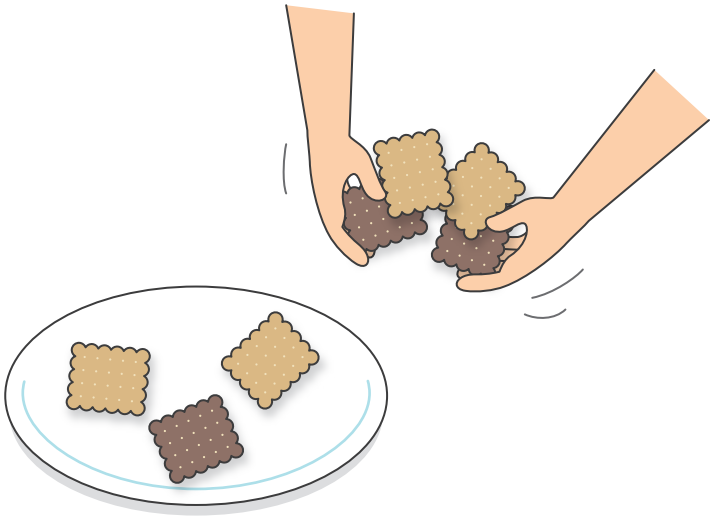

ぜんぶで　なんこに　なりますか。

しき

3 ＋ 4 ＝ 7

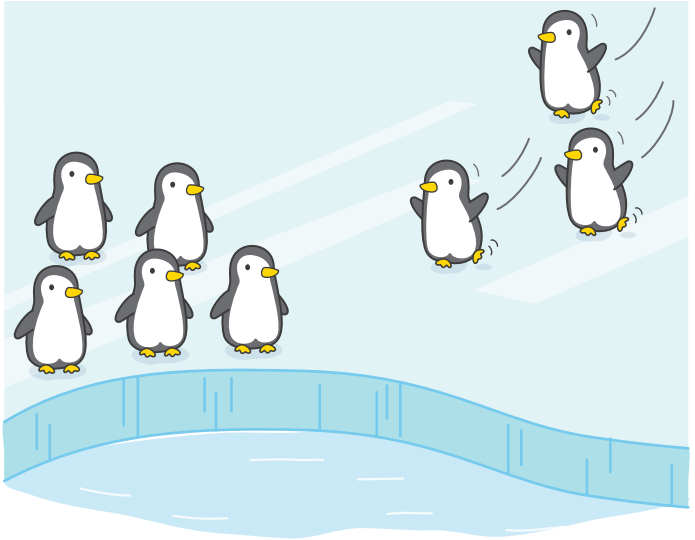

みんなで　なんわに　なりますか。

しき

5 ＋ 3 ＝ 8

このプリントはウェブサイトで無料ダウンロードできます。　(c) 幼児の学習素材館　http://happylilac.net/kisetsu-sozai.html