1年生の図形（1）

名　　月　　日

前

図形　対象：1年生～　ねらい：1年生で学習する、「ながさ」「ひろさ」「かたち」のたしかめ

点

学習プリント無料ダウンロード
ちびむすドリル
© ちびむすドリル

1 ながい　ほうに　○を　つけましょう。1つ 15 てん（60）

①
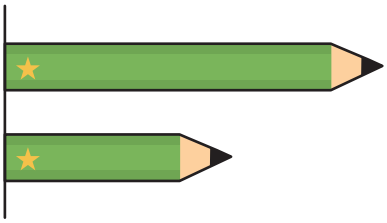
（○）
（　）

②
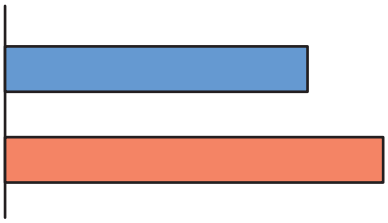
（　）
（○）

③
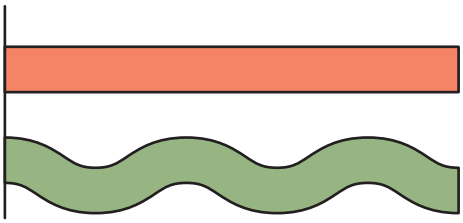
（　）
（○）

④
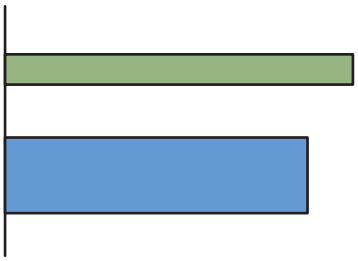
（○）
（　）

2 はがきの　よこと　たての　ながさを　テープを　つかって　くらべました。よこと　たてでは　どちらが　ながいでしょうか。

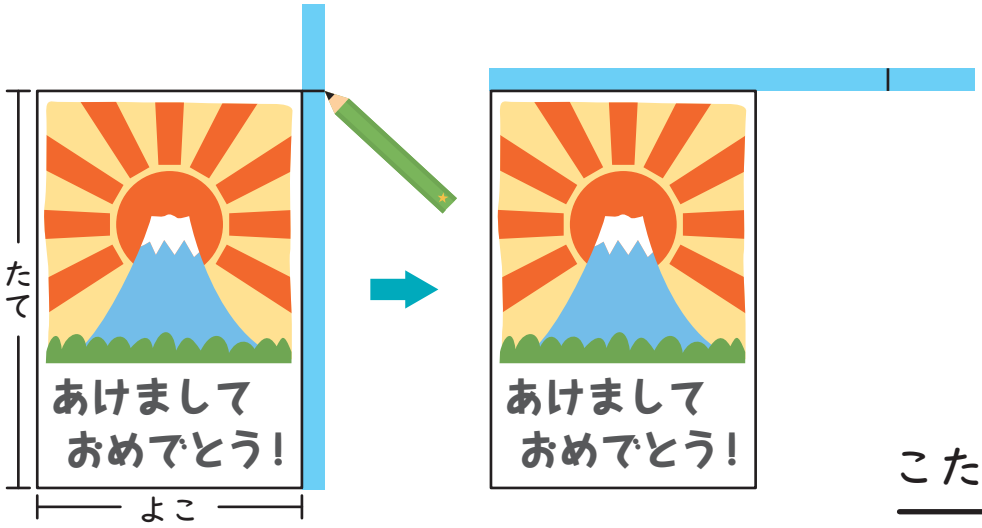

20 てん

こたえ　たて

3 どちらの　えんぴつが　ますの　いくつぶん　ながいでしょうか。

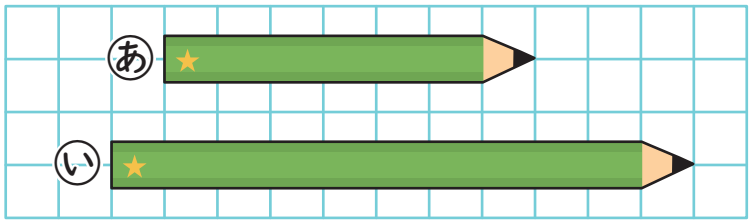

20 てん

こたえ　い　が　ますの　4　つぶん　ながい。