ながさくらべ①

1/2まい

なまえ

がつ　にち

てん

1

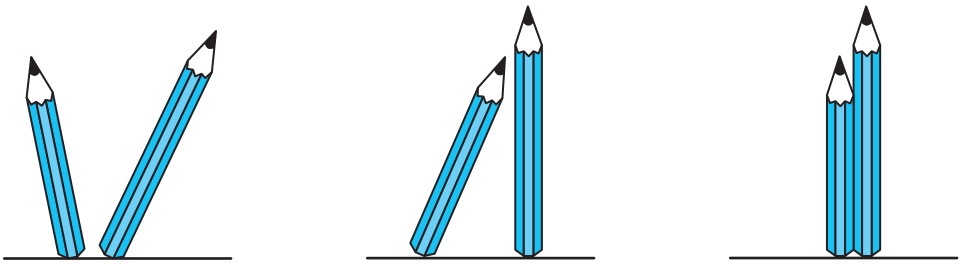

えんぴつの　ながさの　くらべかたで　よい　ものに　○を　つけましょう。

8てん

(　　)　(　　)　(　　)

2 ながい　ほうに　○を　つけましょう。

42てん(1つ7)

①

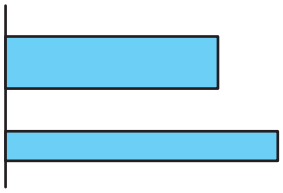

(　　)
(　○　)

②

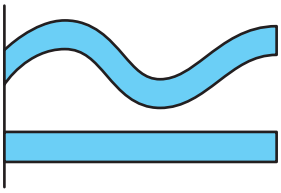

(　　)
(　　)

③

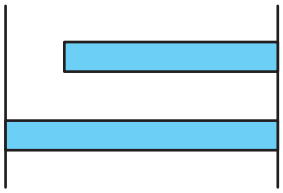

(　　)
(　　)

④

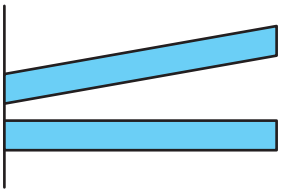

(　　)
(　　)

⑤

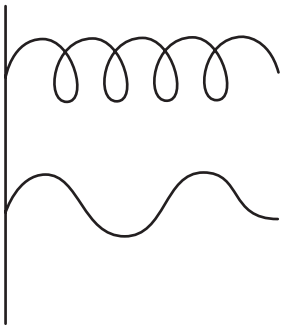

(　　)
(　　)

⑥

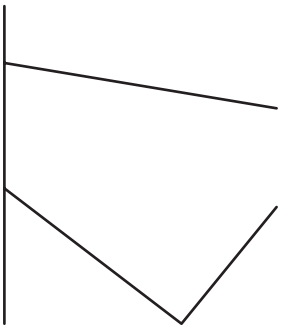

(　　)
(　　)

つぎ
次の プリントに つづく ➡

学習プリント無料ダウンロード
ちびむすドリル
© ちびむすドリル

ながさくらべ①

3 たてと　よこでは　どちらが　ながいでしょう。

20てん(1つ10)

①

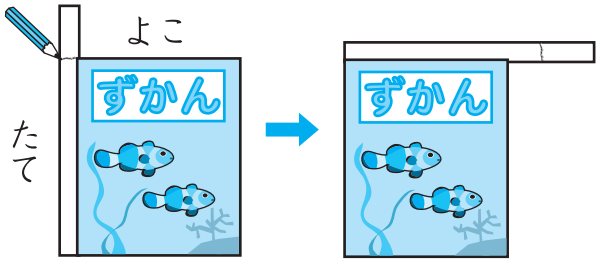

（たて）

②

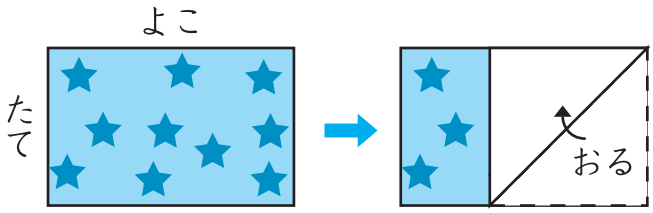

（　　）

4 ながい　じゅんに　かきましょう。

30てん(1つ10)

①

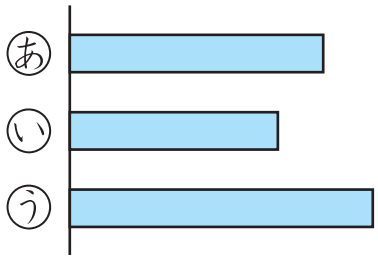

（う）→（あ）→（い）

②

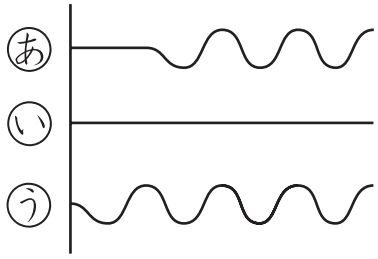

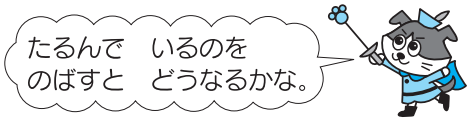

（　　）→（　　）→（　　）

③

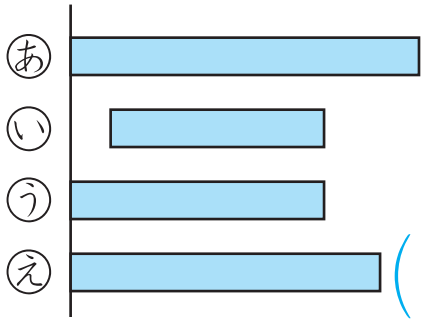

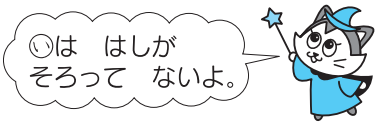

（　　）→（　　）→（　　）→（　　）

ながさを　くらべるときは，はしを　そろえて，まっすぐに　のばして　くらべることが　たいせつだよ。

学習プリント無料ダウンロード
ちびむすドリル
© ちびむすドリル