1ねんせいの さんすう

かたちを うつして

1/2まい

なまえ

がつ　にち

てん

1 ひだりの　つみきを　つぎの　ように　うつしとりした。できる　かたちに　○を　つけましょう。

24てん(1

①

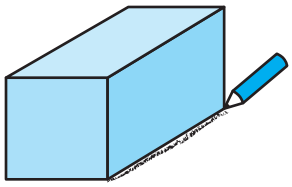

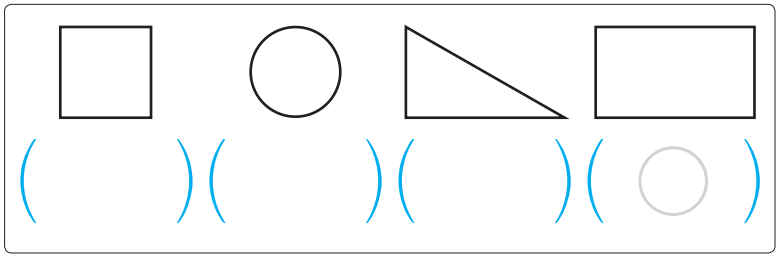

②

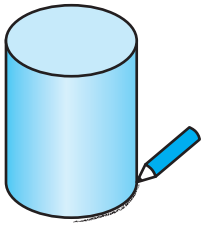

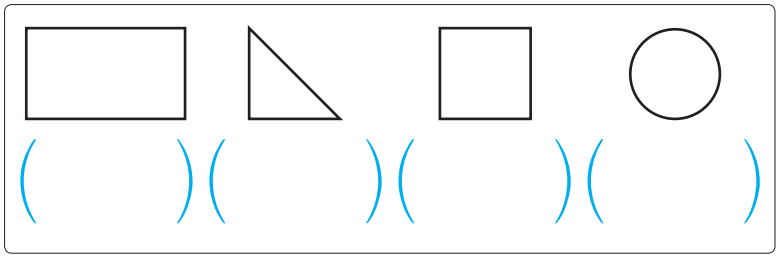

③

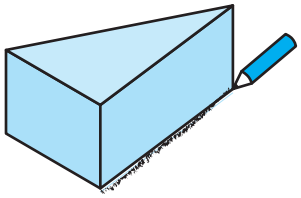

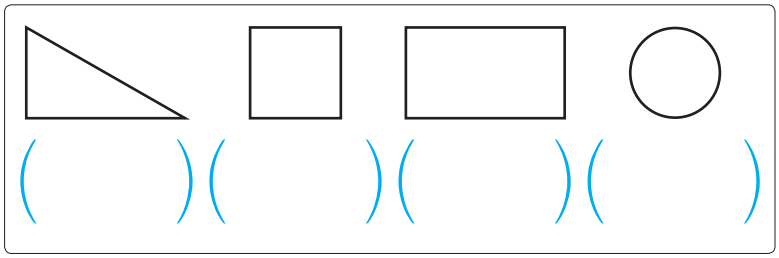

2

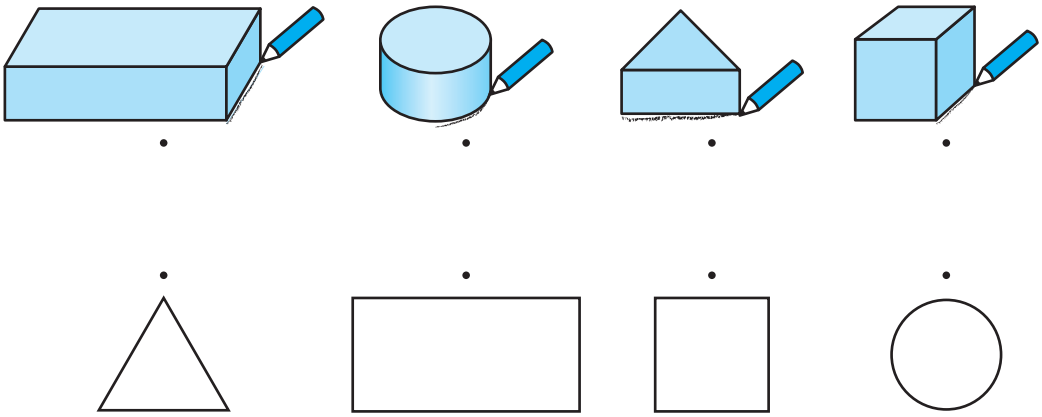

つみきを　つぎの　ように　うつすと　どんな　かちが　かけるか　――で　むすびましょう。

24てん(1

つぎ
次の プリントに つづく ➡

学習プリント無料ダウンロード
ちびむすドリル
© ちびむすドリル

かたちを うつして

3

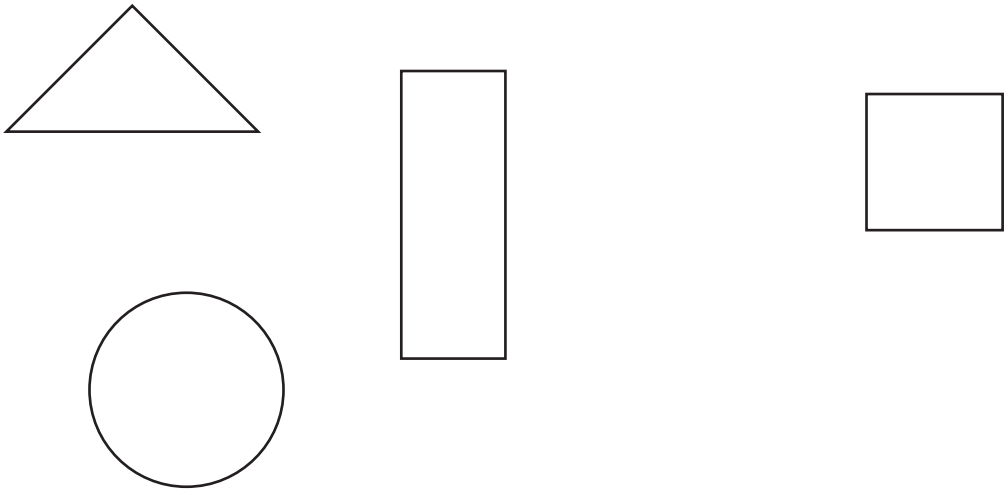

したの　かたちを　つかって　えを　かきましょう。

24てん(1つ6)

4 したの　えは　つぎの　つみきの　↓の　ところを　なんかい　うつして　かいたでしょう。

18てん(1つ6)

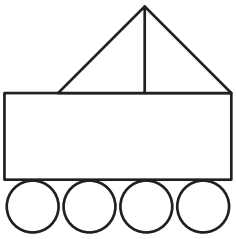

あ

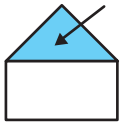

( )かい

い

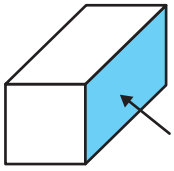

( )かい

う

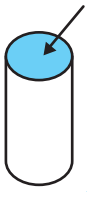

( )かい

5

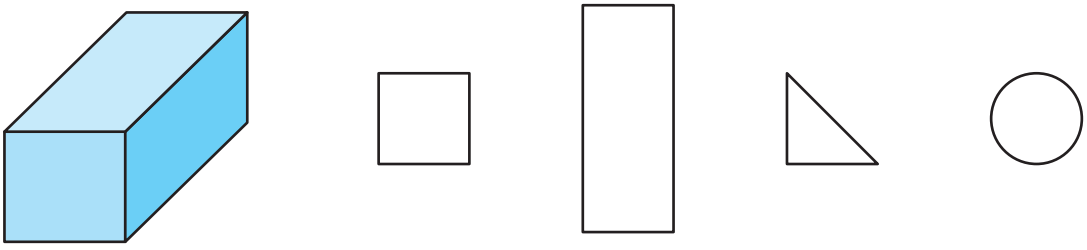

したの　つみきで　うつしとれる　かたち　ぜんぶに　○を　つけましょう。

10てん

(　　)　(　　)　(　　)　(　　)

1つの　つみきでも　たてたり　たおしたりすると，いろいろな　かたちが　かけるよ。やってみよう。

学習プリント無料ダウンロード
ちびむすドリル
© ちびむすドリル