空間認識能力

11 どのように みえるでしょう

がつ	なまえ
にち	

おうちのかたへ
積み木を上から見たときや，地球儀をさまざまな方向から見たときに，どのように見えるかを想像します。頭の中で視点を変えて考えるようにしましょう。

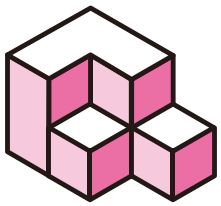

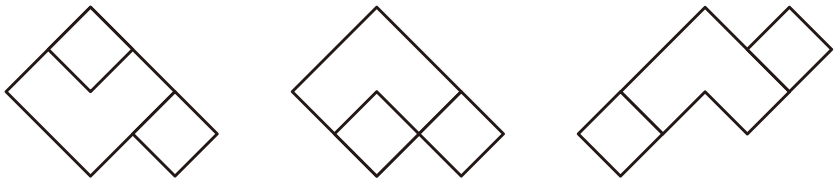

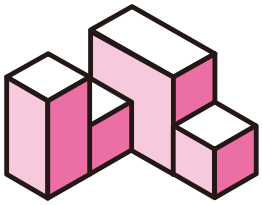

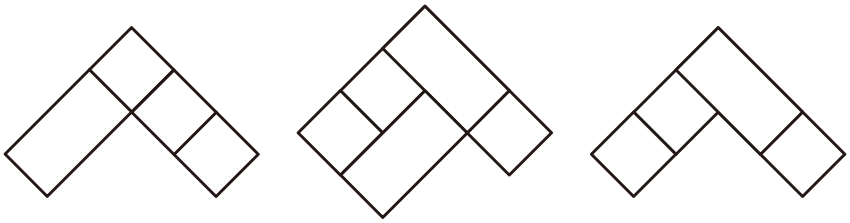

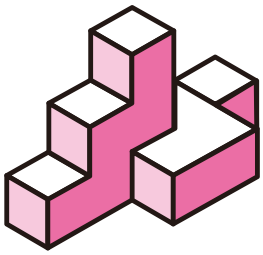

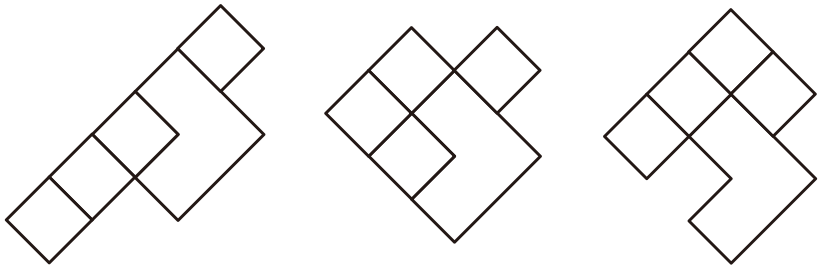

❶ みほんの　つみきを　まうえから　みたときの　かたちは　どれでしょう。（　）に　○を　かきましょう。

みほん

（　）　（　）　（　）

みほん

（　）　（　）　（　）

みほん

（　）　（　）　（　）

新興出版社啓林館 & ちびむすドリル スペシャルコラボ企画
幼児向けドリル おうちレッスン
小学校入学前に必要な資質・能力が身につく構成！
少しだけ「できる子」になるための要素をプラス！
おうちレッスン or 教科書ぴったりテスト 検索
おうちレッスン 公式サイトは こちら
家庭学習の定番！ 通信教育より断然安い！ 教科書ぴったりテスト 公式サイトはこちら